Bilan de 20 à 60.

Écris en chiffres le nombre représenté en barres sous forme de doigts.

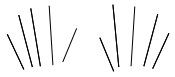			
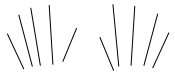			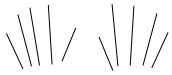
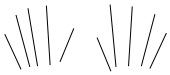		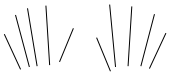	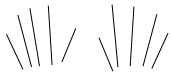
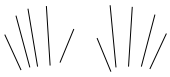	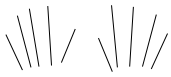	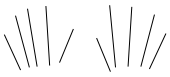	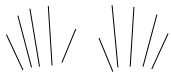
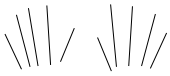	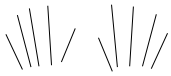	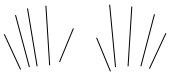	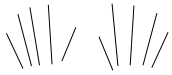
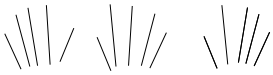	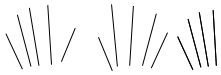	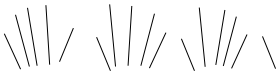	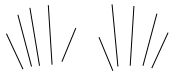

Écris en chiffres les nombres écrits en mots.

cinquante-neuf	quarante-trois	soixante
trente-huit	cinquante	quarante-quatre
trente	soixante-six	quarante